Werken aan Rekenen

REKENEN

Hoeveelheden en getallen 1 t/m 6

ZICHTMATERIAAL

Naam:

Klas:

Copyright ©2019 Progressnl

Colofon

auteurs Sven Andersson, Amanda Beljaards

opmaak kopwit.nl

illustraties kopwit.nl

titel Werken aan Rekenen, Hoeveelheden en getallen 1 t/m 6

copyright© 2019 / Progressnl / www.progressnl.com / info@progressnl.com

ZICHTMATERIAAL

Progressnl heeft ernaar gestreefd de auteursrechten te regelen volgens de wettelijke bepalingen. Bent u desondanks van mening dat we u hebben benadeeld, dan kunt u contact met ons opnemen. Alle rechten voorbehouden. Niets uit deze opgave mag worden verveelvoudigd, opgeslagen in een geautomatiseerd gegevensbestand, of openbaar gemaakt in enige vorm of op enige wijze, hetzij elektronisch, mechanisch, door fotokopieën, opname of op enige andere wijze, zonder voorafgaande schriftelijke toestemming van Progressnl.

Inhoudsopgave

LVS leerling 5

H1 Getal 1 6

1. Groepjes maken 6
2. Koppeling hoeveelheid aan hoeveelheid 7
3. Koppeling hoeveelheid aan een getal 8
4. Hoeveelheid kleuren 9
5. Herkennen van een getal 10
6. Schrijven van een getal 11

H2 Getal 2 12

1. Groepjes maken 12
2. Koppeling hoeveelheid aan hoeveelheid 13
3. Koppeling hoeveelheid aan een getal 14
4. Hoeveelheid kleuren 15
5. Herkennen van een getal 16
6. Schrijven van een getal 17

ZICHTMATERIAAL

Inhoudsopgave (vervolg)

H3 Getal 3 ..... **18**

1. Groepjes maken 18
2. Koppeling hoeveelheid aan hoeveelheid 19
3. Koppeling hoeveelheid aan een getal 20
4. Hoeveelheid kleuren 21
5. Herkennen van een getal 22
6. Schrijven van een getal 23

H4 Getal 4 ..... **24**

1. Groepjes maken 24
2. Koppeling hoeveelheid aan hoeveelheid 25
3. Koppeling hoeveelheid aan een getal 26
4. Hoeveelheid kleuren 27
5. Herkennen van een getal 28
6. Schrijven van een getal 29

ZICHTMATERIAAL

Inhoudsopgave (vervolg)

H5 Getal 5 ..... **30**

1. Groepjes maken 30
2. Koppeling hoeveelheid aan hoeveelheid 31
3. Koppeling hoeveelheid aan een getal 32
4. Hoeveelheid kleuren 33
5. Herkennen van een getal 34
6. Schrijven van een getal 35

H6 Getal 6 ..... **36**

1. Groepjes maken 36
2. Koppeling hoeveelheid aan hoeveelheid 37
3. Koppeling hoeveelheid aan een getal 38
4. Hoeveelheid kleuren 39
5. Herkennen van een getal 40
6. Schrijven van een getal 41

ZICHTMATERIAAL

LVS leerling

Hoeveelheden en getallen 1 t/m 6		Gewenst	Mee bezig	Beheerst	Hulp	Niet gelukt
H1	Getal 1					
H2	Getal 2					
H3	Getal 3					
H4	Getal 4					
H5	Getal 5					
H6	Getal 6					

ZICHTMATERIAAL

1. Groepjes maken

Zet een cirkel om 1.

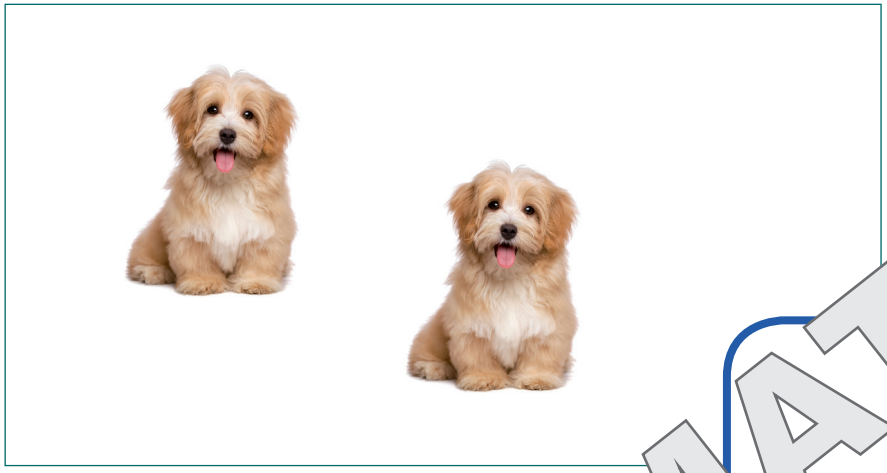

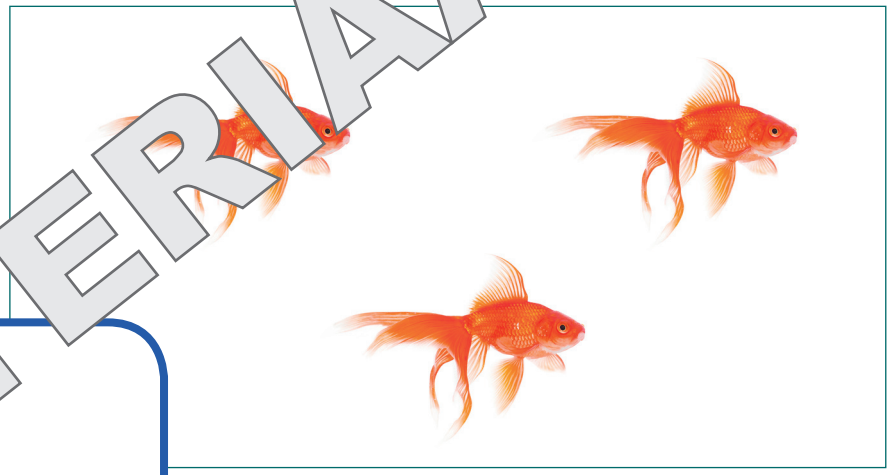

1

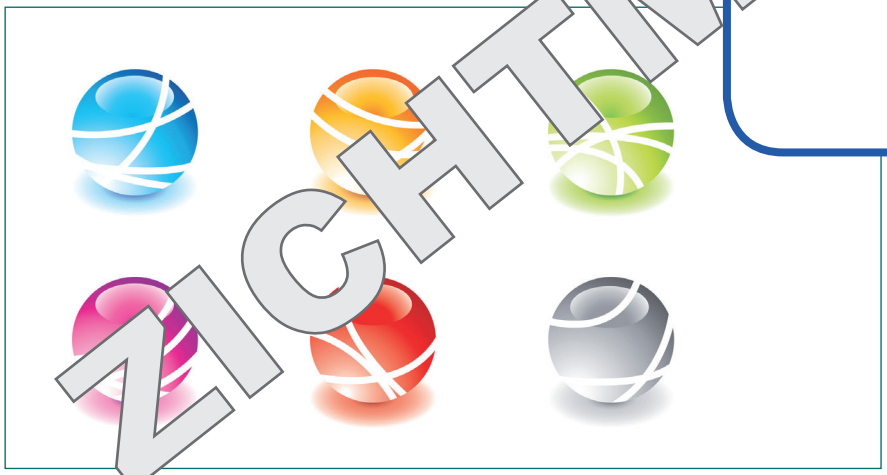

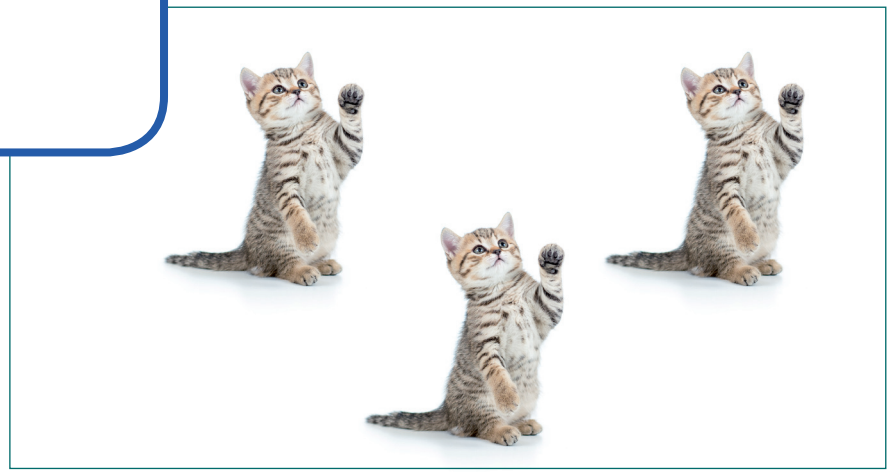

ZICHTMATERIAAL

2.

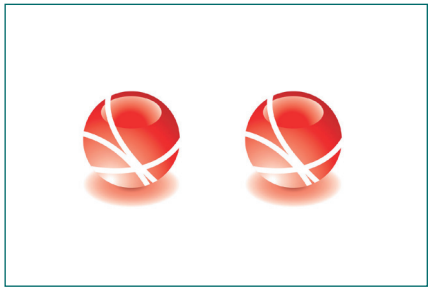

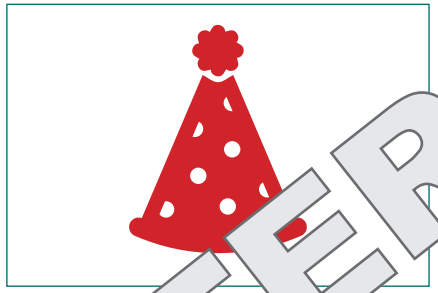

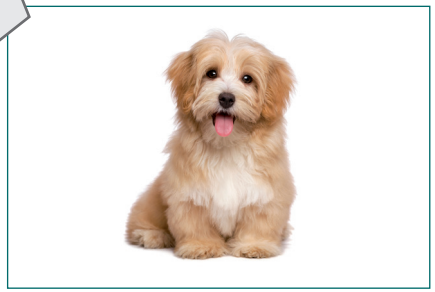

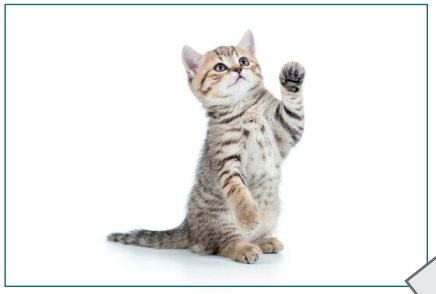

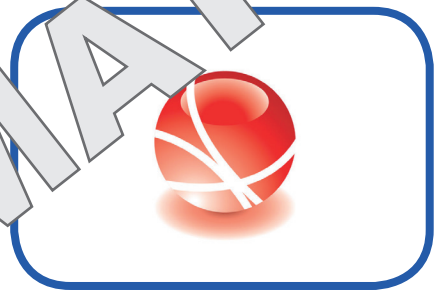

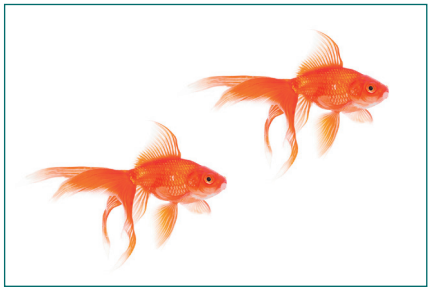

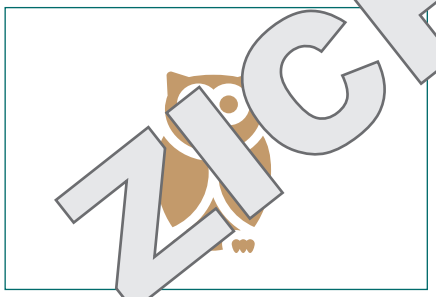

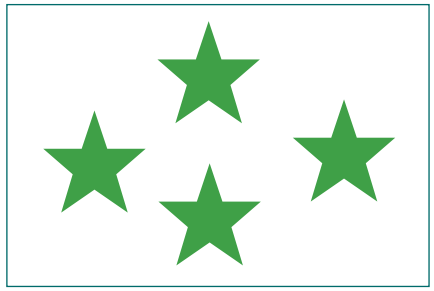

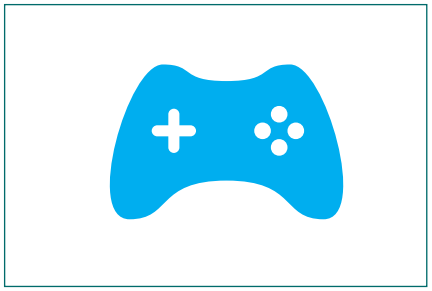

Koppeling hoeveelheid aan hoeveelheid

Welke zijn evenveel?

ZICHTMATERIAAL

3. Koppeling hoeveelheid aan een getal

Welke zijn evenveel?

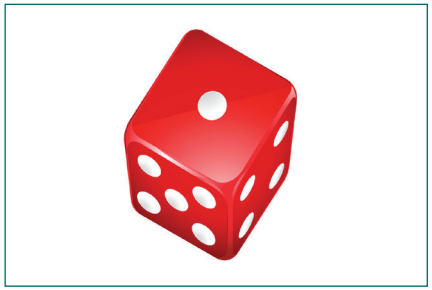

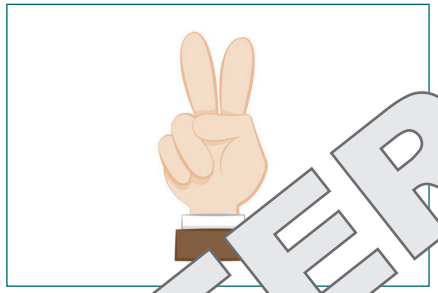

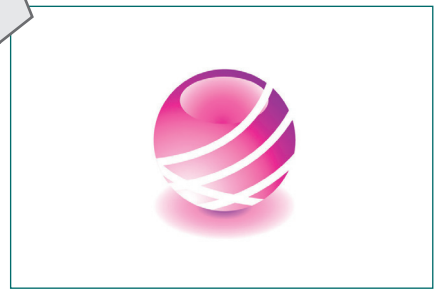

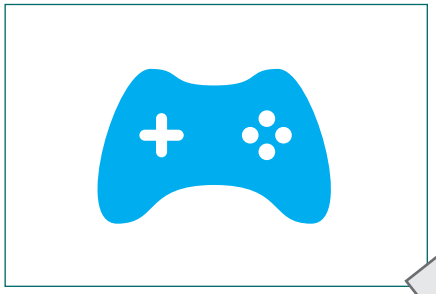

1

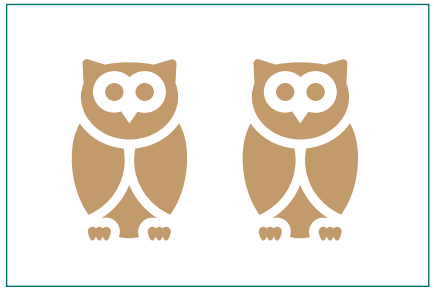

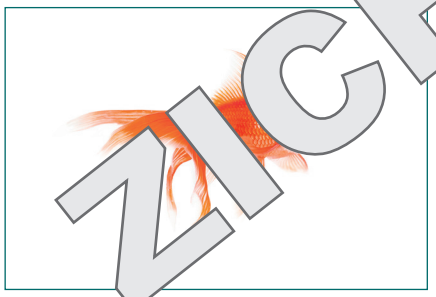

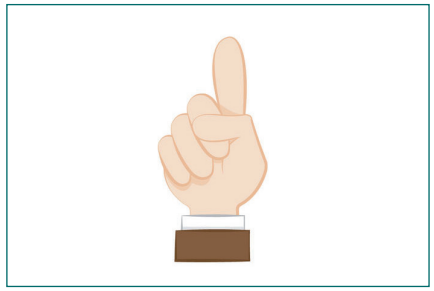

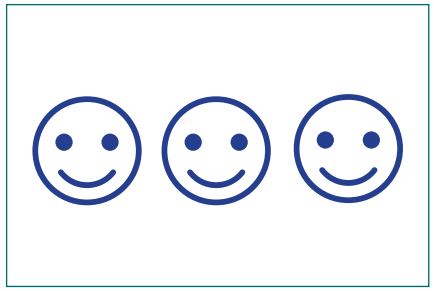

ZICHTMATERIAAL

4.

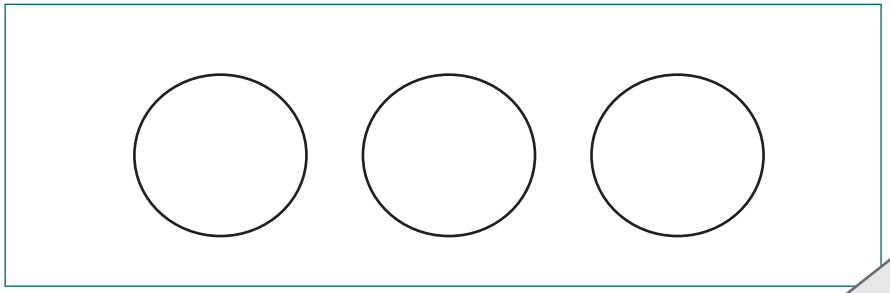

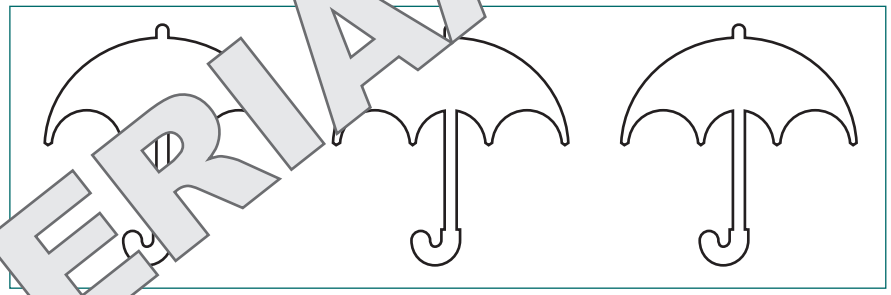

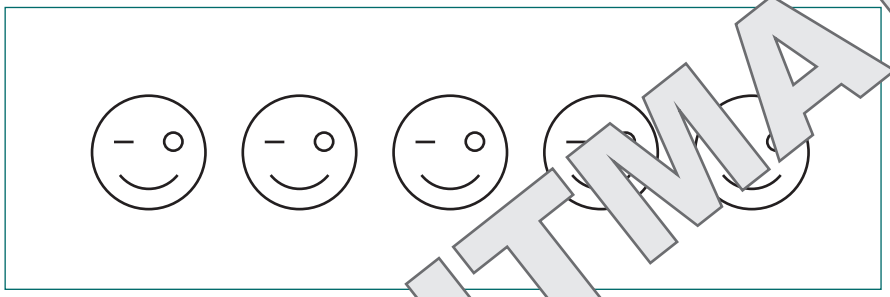

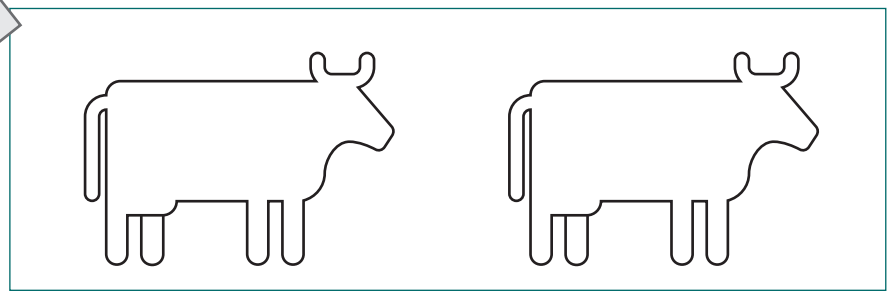

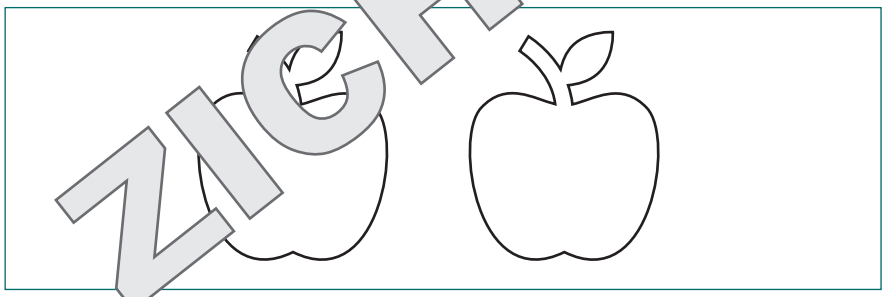

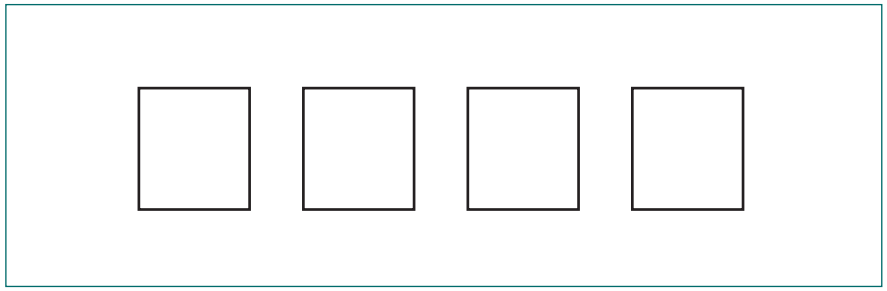

Hoeveelheid kleuren

Kleur steeds 1.

ZICHTMATERIAAL

5. Herkennen van een getal

Zet een cirkel om het getal 1.

1 2 4

1

4 1

3 2 1

1

ZICHTMATERIAAL

6. Schrijven van een getal

Overtrekken en zelf schrijven.

ZICHTMATERIAAL

Beheerst		Hulp		Niet gelukt		Paraaf	

1.

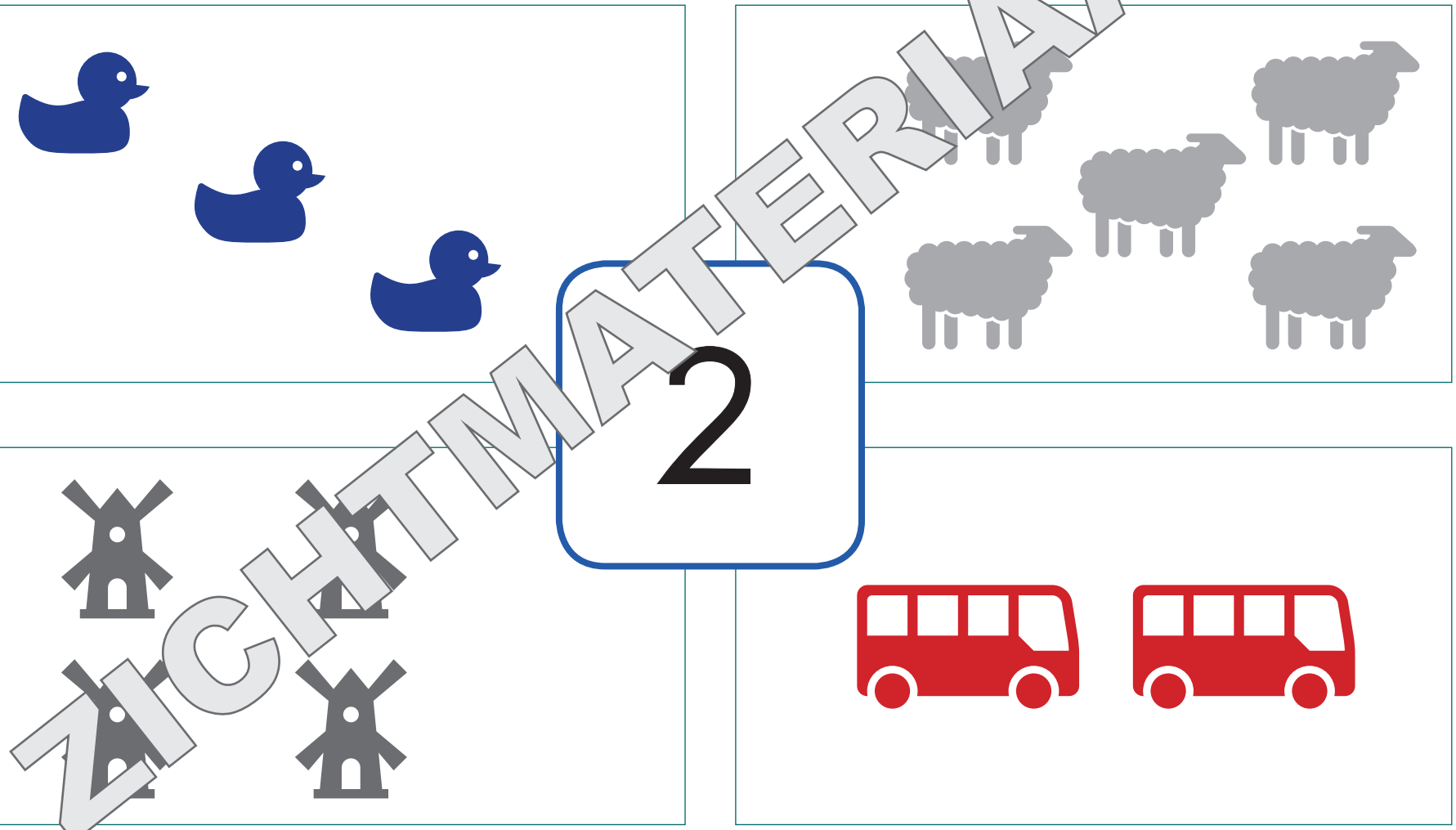

Groepjes maken

Zet een cirkel om 2.

ZICHTMATERIAAL

2.

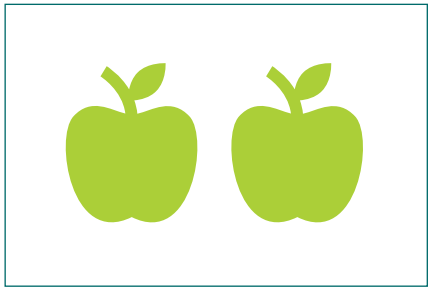

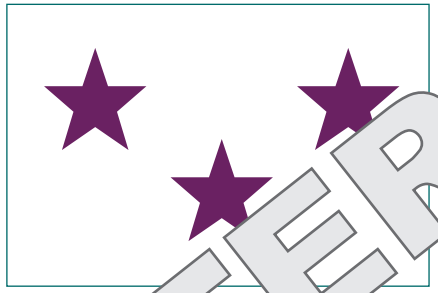

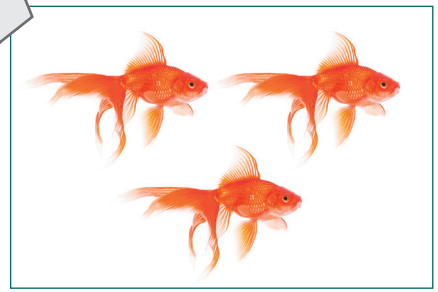

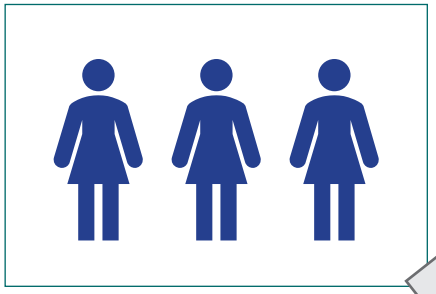

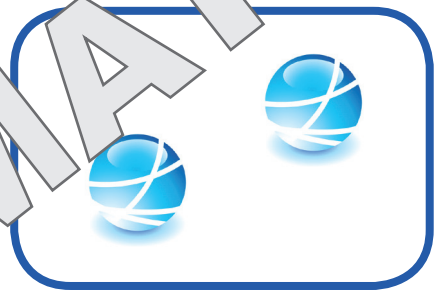

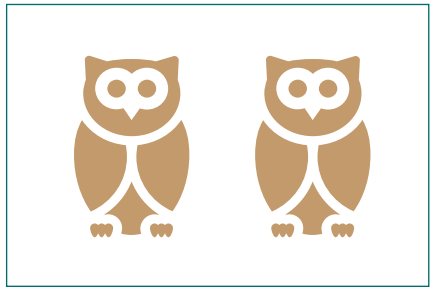

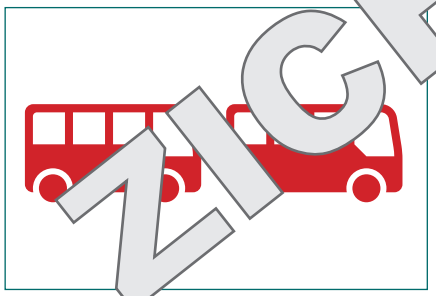

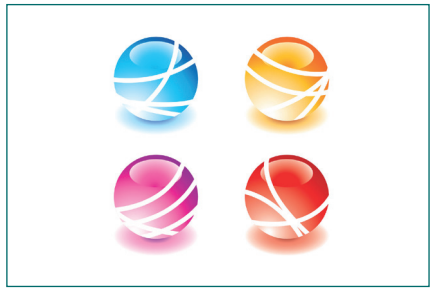

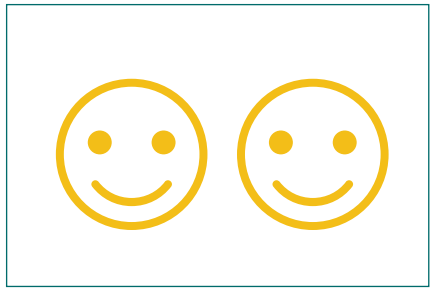

Koppeling hoeveelheid aan hoeveelheid

Welke zijn evenveel?

ZICHTMATERIAAL

3. Koppeling hoeveelheid aan een getal

Welke zijn evenveel?

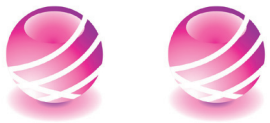

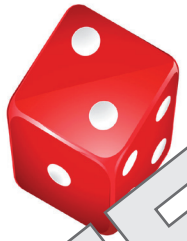

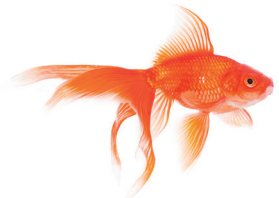

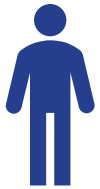

2

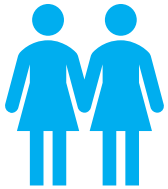

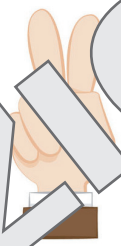

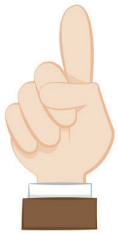

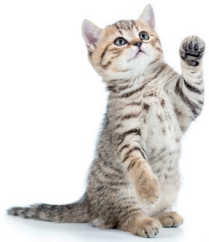

ZICHTMATERIAAL

4.

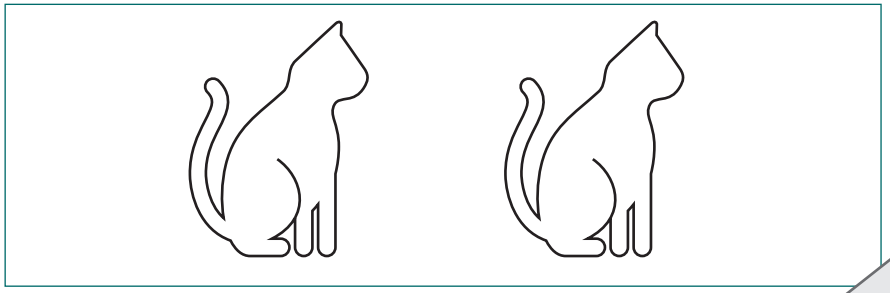

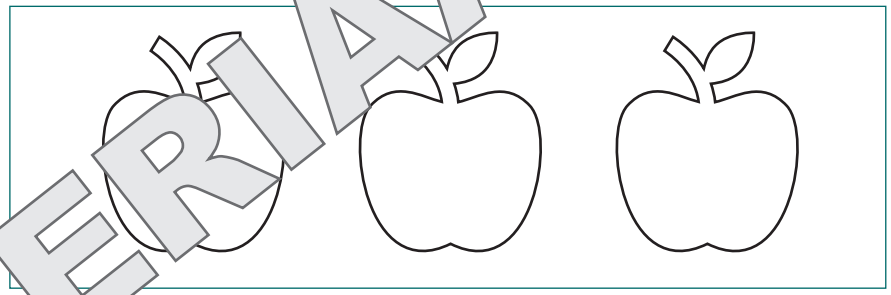

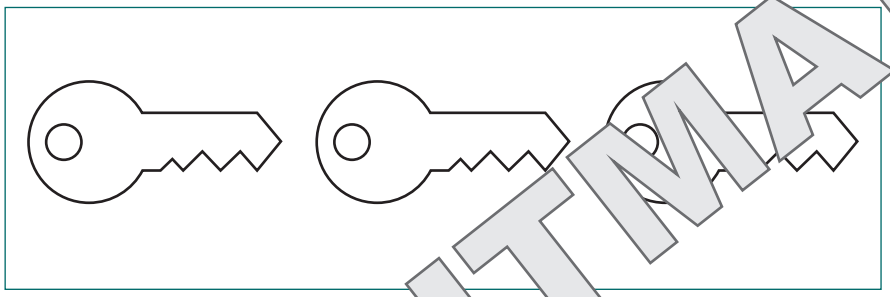

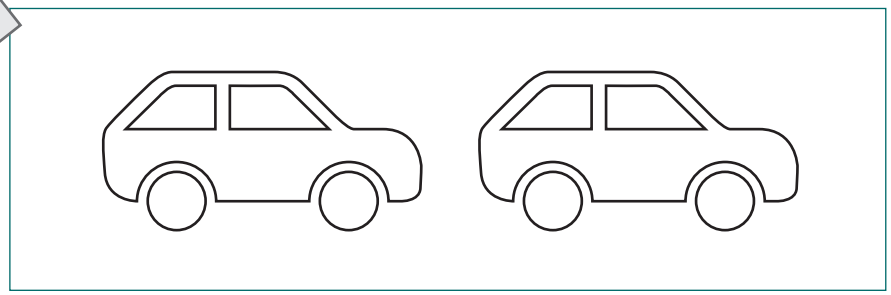

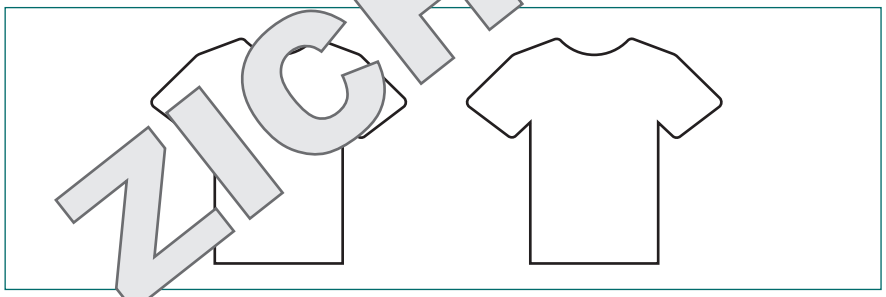

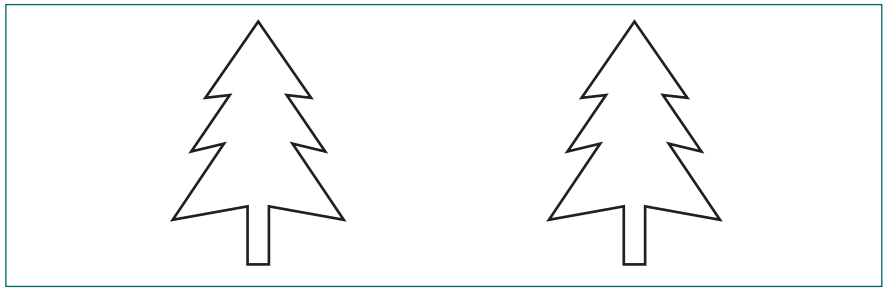

Hoeveelheid kleuren

Kleur steeds 2.

ZICHTMATERIAAL

5. Herkennen van een getal

Zet een cirkel om het getal 2.

2 4 1 3 2 4 2 3 2 2 2

ZICHTMATERIAAL

6. Schrijven van een getal

Overtrekken en zelf schrijven.

2 2 2 2

2 2 2

ZICHTMATERIAAL

Beheerst		Hulp		Niet gelukt		Paraaf	

1.

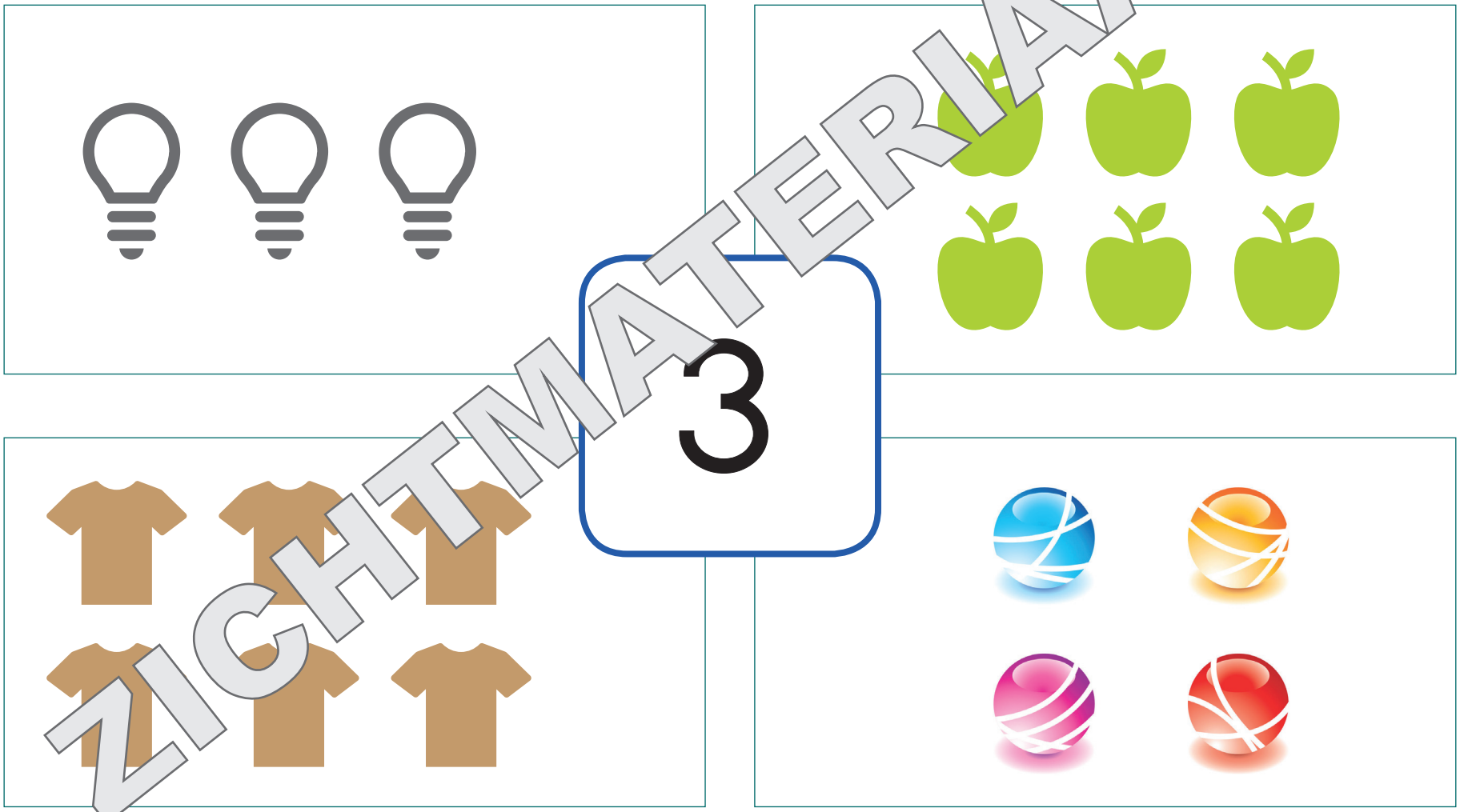

Groepjes maken

Zet een cirkel om 3.

ZICHTMATERIAAL

2.

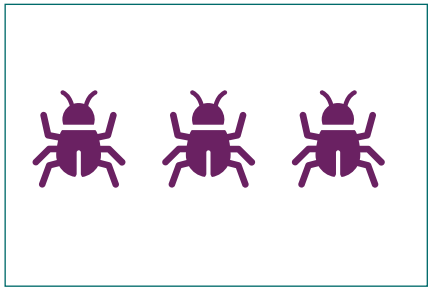

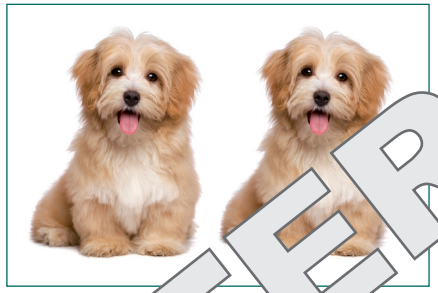

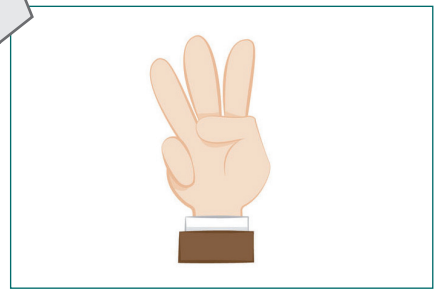

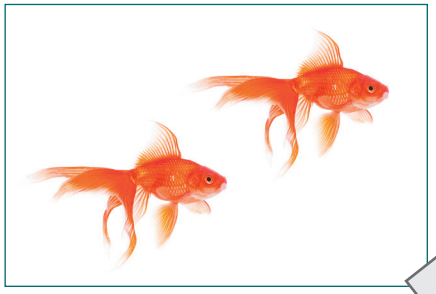

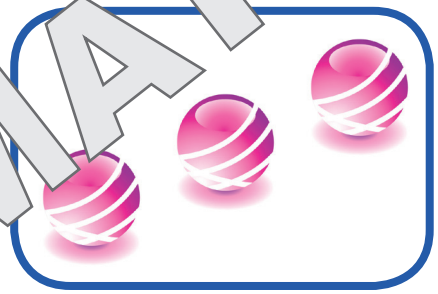

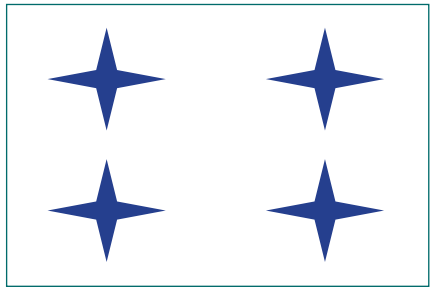

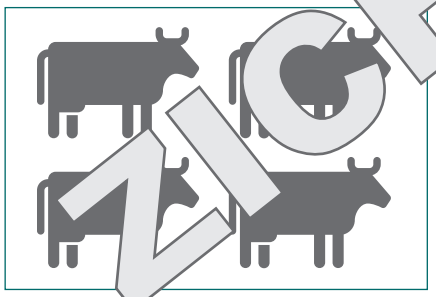

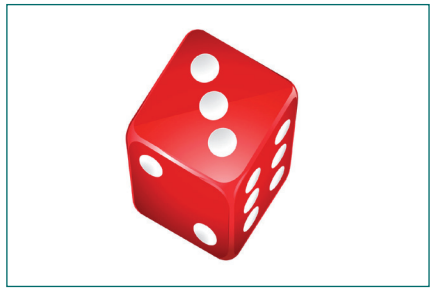

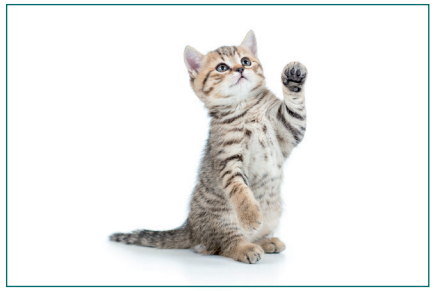

Koppeling hoeveelheid aan hoeveelheid

Welke zijn evenveel?

ZICHTMATERIAAL

3. Koppeling hoeveelheid aan een getal

Welke zijn evenveel?

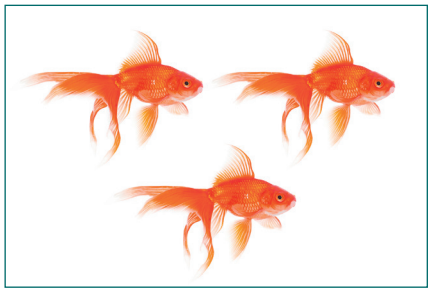

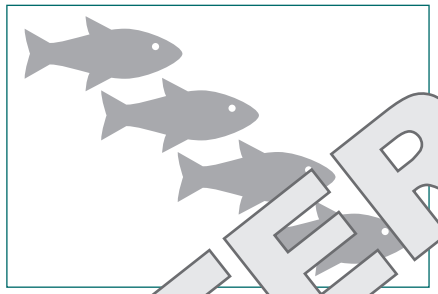

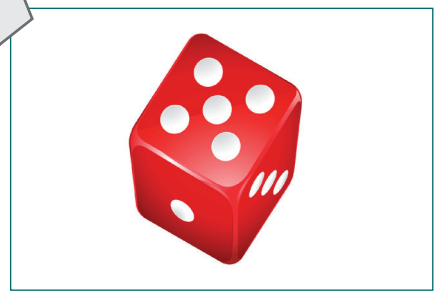

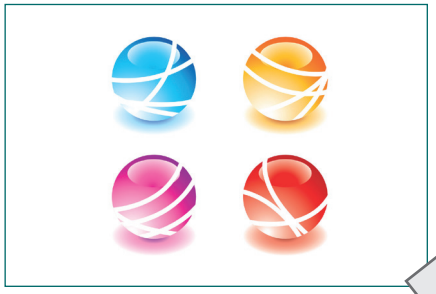

3

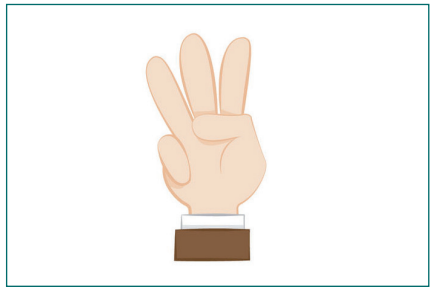

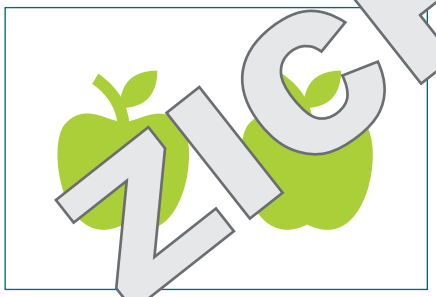

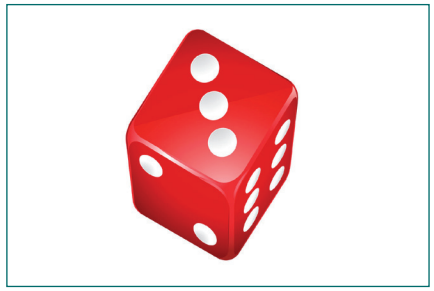

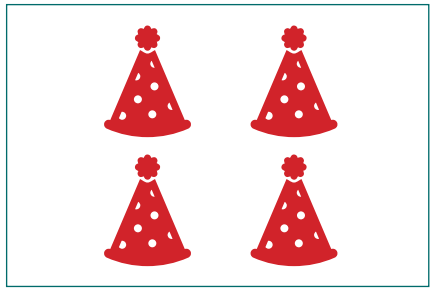

ZICHTMATERIAAL

4.

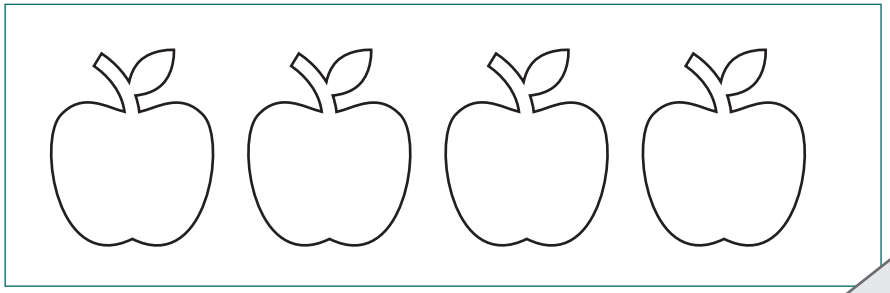

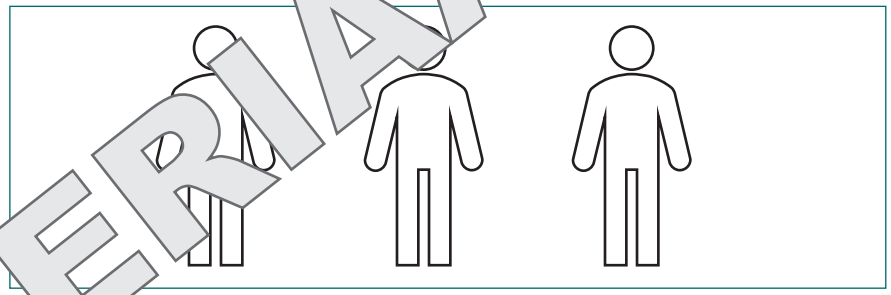

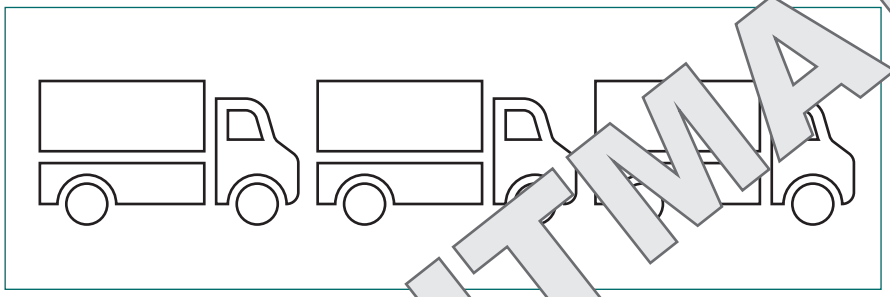

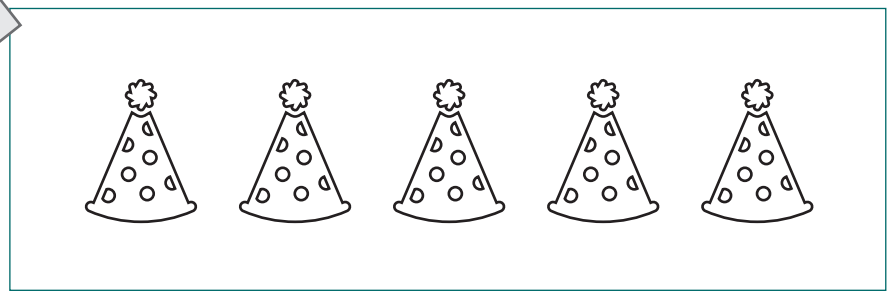

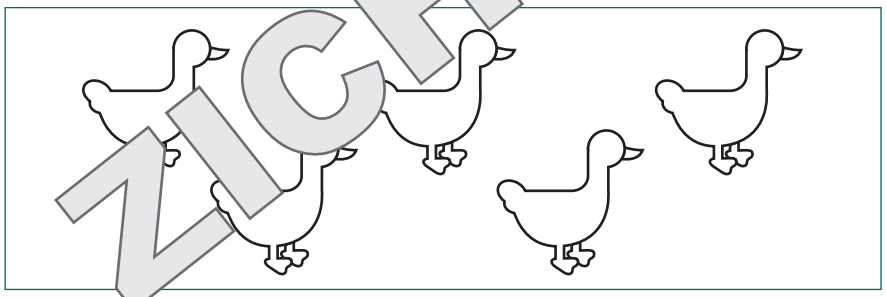

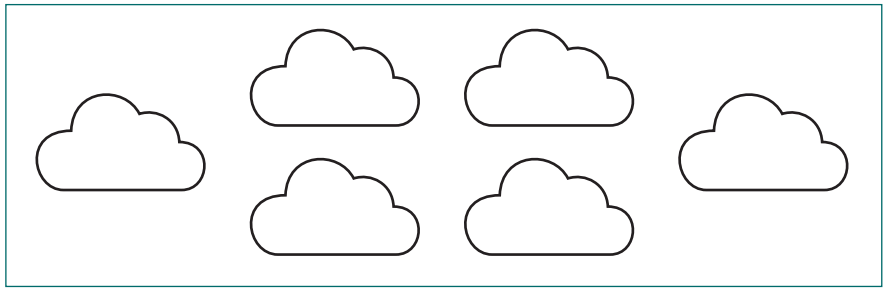

Hoeveelheid kleuren

Kleur steeds 3.

ZICHTMATERIAAL

5. Herkennen van een getal

Zet een cirkel om het getal 3.

2 3 1 3

3 1 3 3

3 1 2 4

ZICHTMATERIAAL

6. Schrijven van een getal

Overtrekken en zelf schrijven.

3 3 3 3

3 3 3

ZICHTMATERIAAL

Beheerst		Hulp		Niet gelukt		Paraaf	

1.

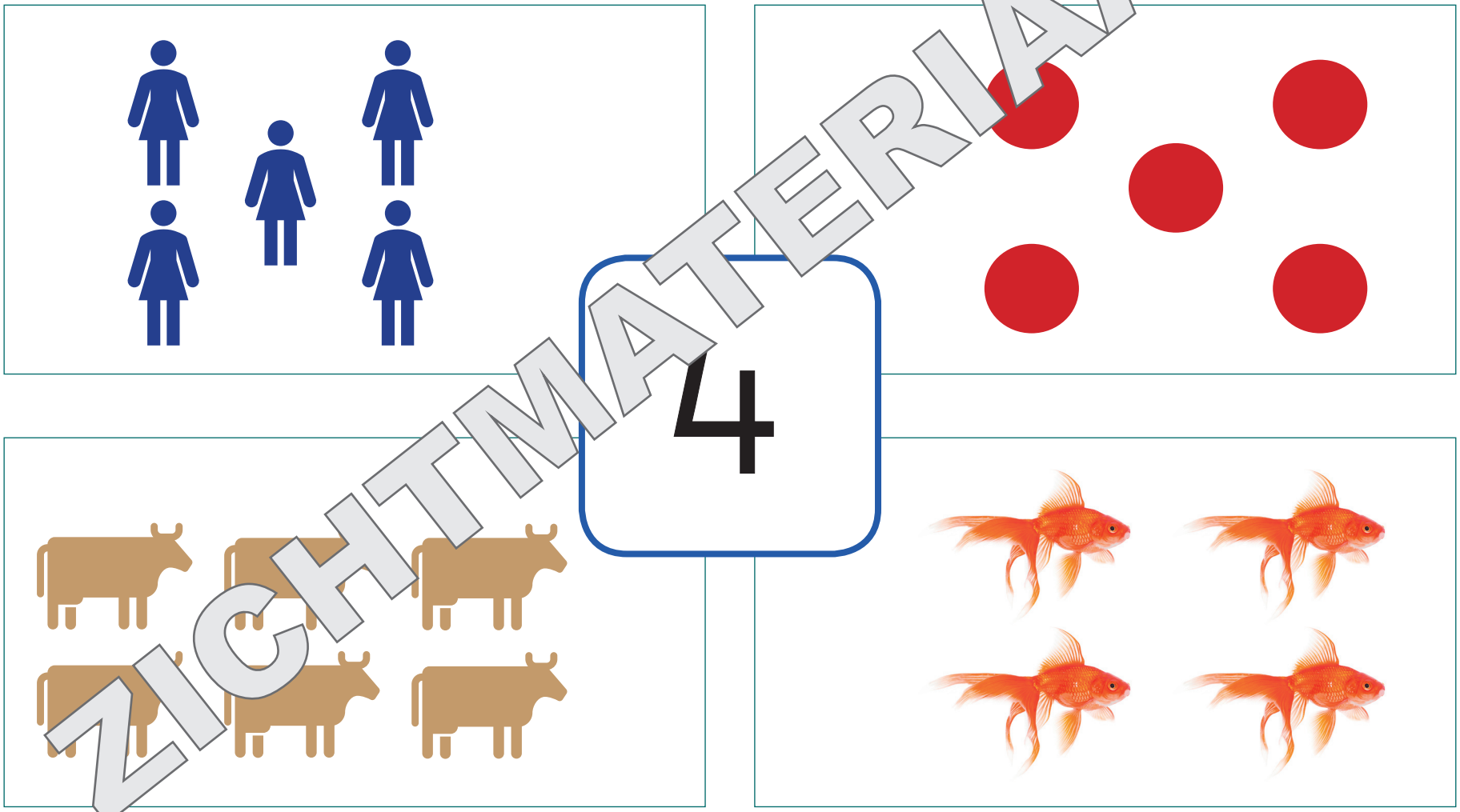

Groepjes maken

Zet een cirkel om 4.

ZICHTMATERIAAL

2.

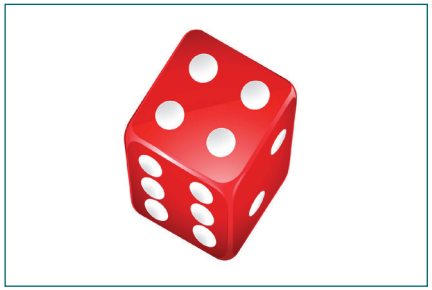

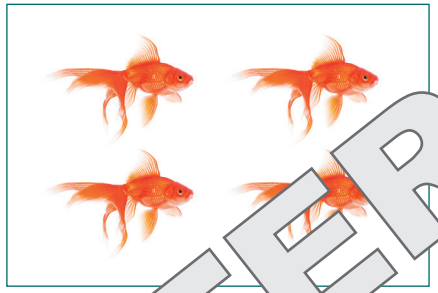

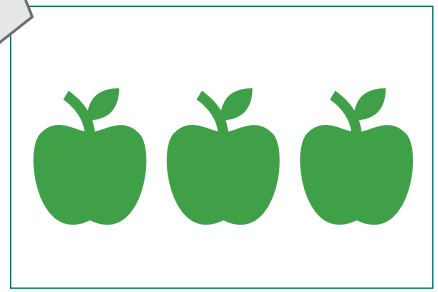

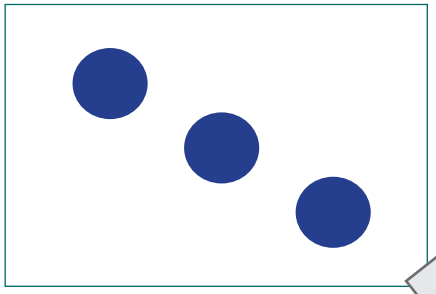

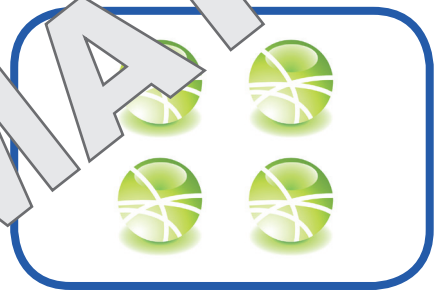

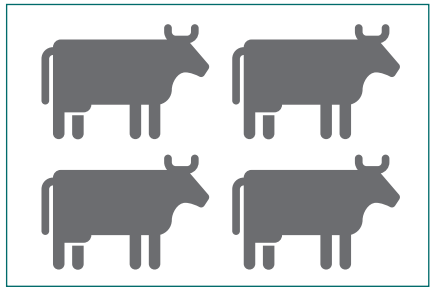

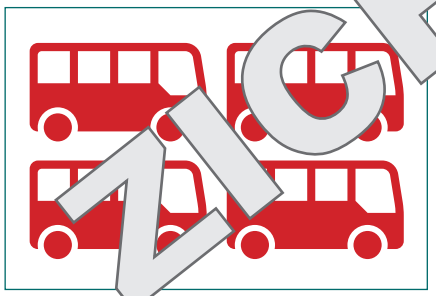

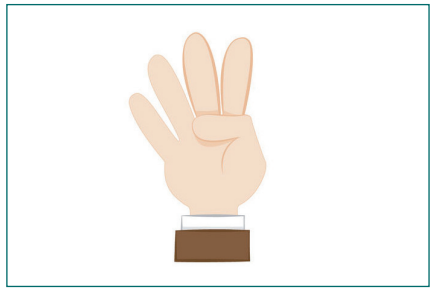

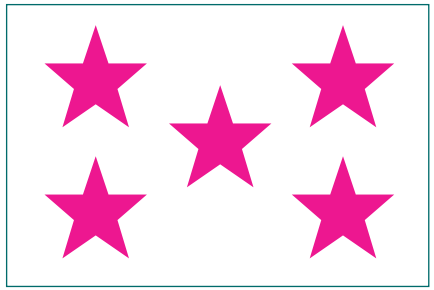

Koppeling hoeveelheid aan hoeveelheid

Welke zijn evenveel?

ZICHTMATERIAAL

3. Koppeling hoeveelheid aan een getal

Welke zijn evenveel?

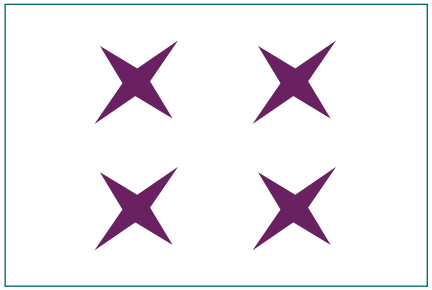

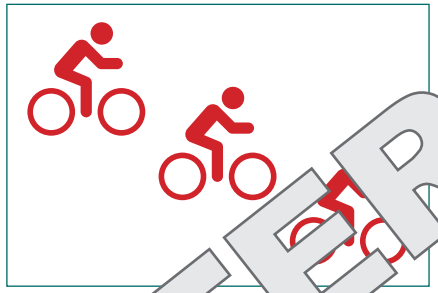

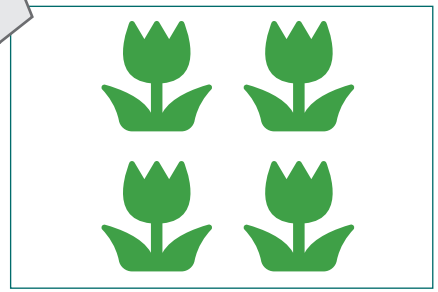

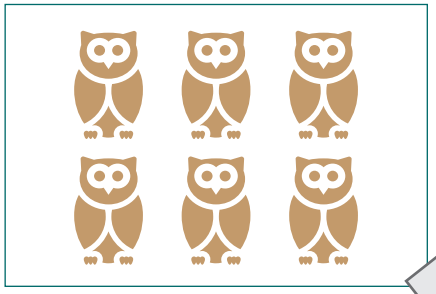

4

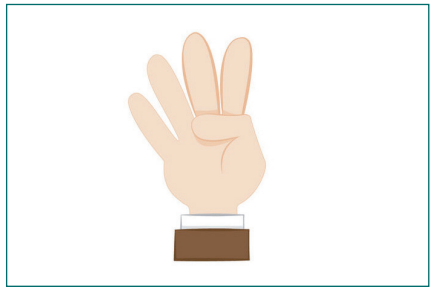

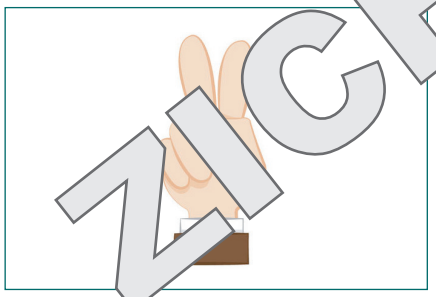

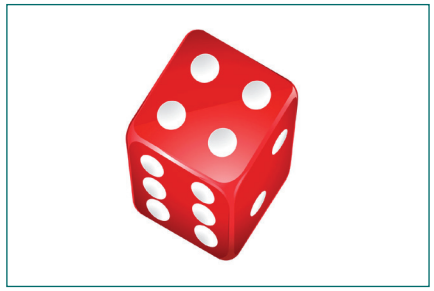

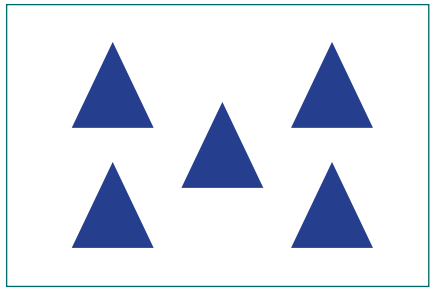

ZICHTMATERIAAL

4.

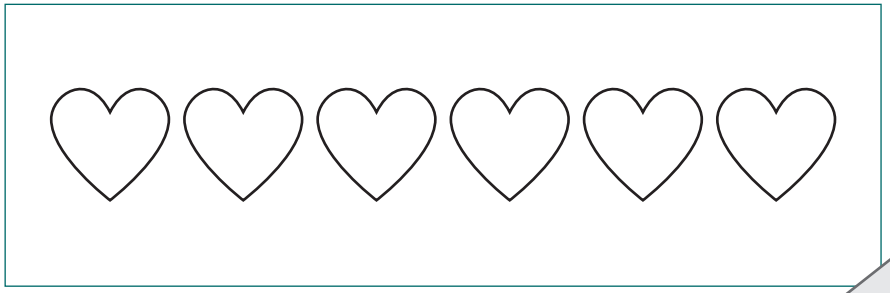

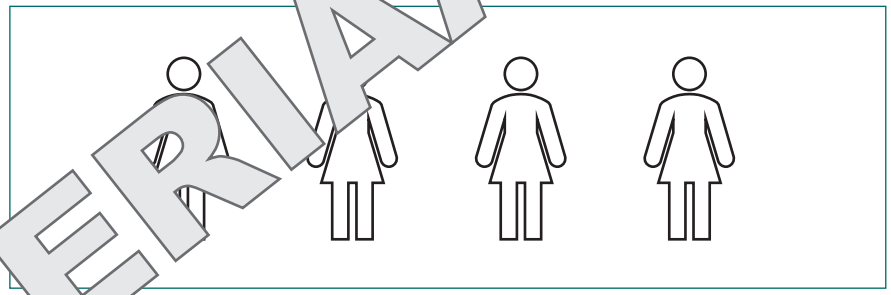

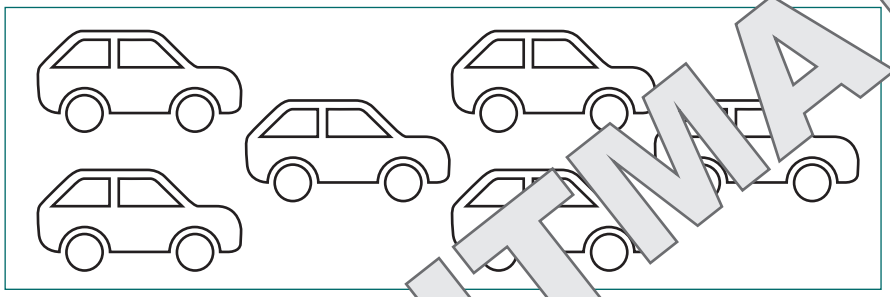

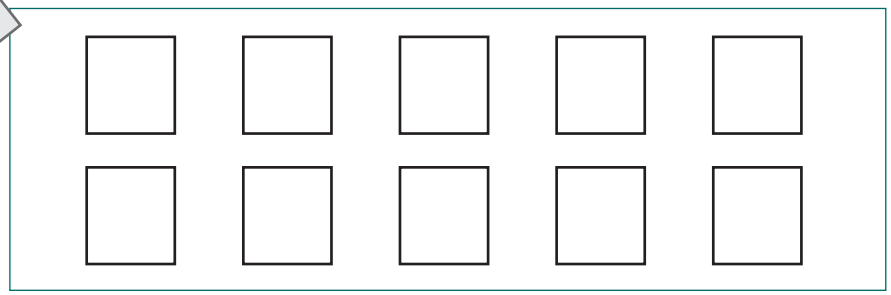

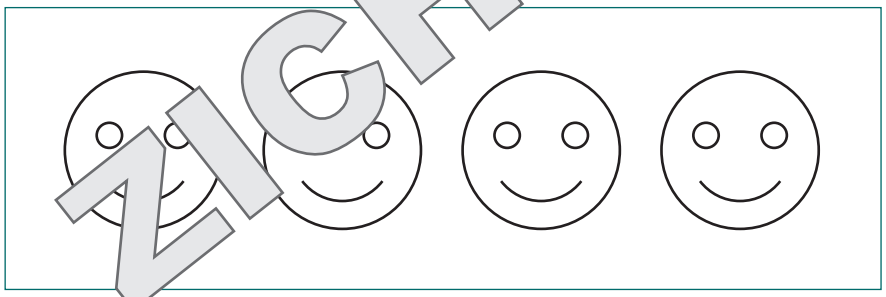

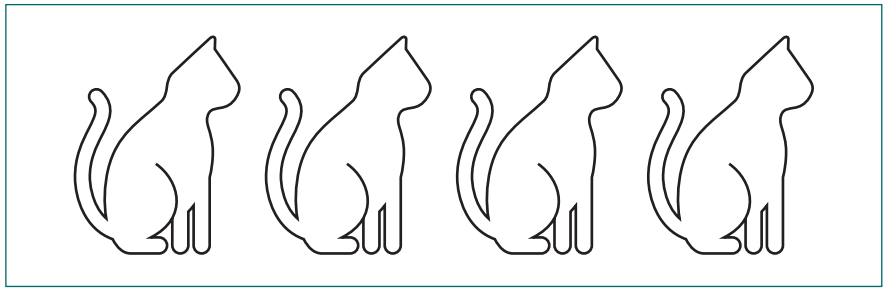

Hoeveelheid kleuren

Kleur steeds 4.

ZIGHTMATERIAAL

5. Herkennen van een getal

Zet een cirkel om het getal 4.

4 4 4

3

1 4

4 2 4

1

ZICHTMATERIAAL

6. Schrijven van een getal

Overtrekken en zelf schrijven.

4 4 4 4

4 4 4

ZICHTMATERIAAL

Beheerst		Hulp		Niet gelukt		Paraaf	

1.

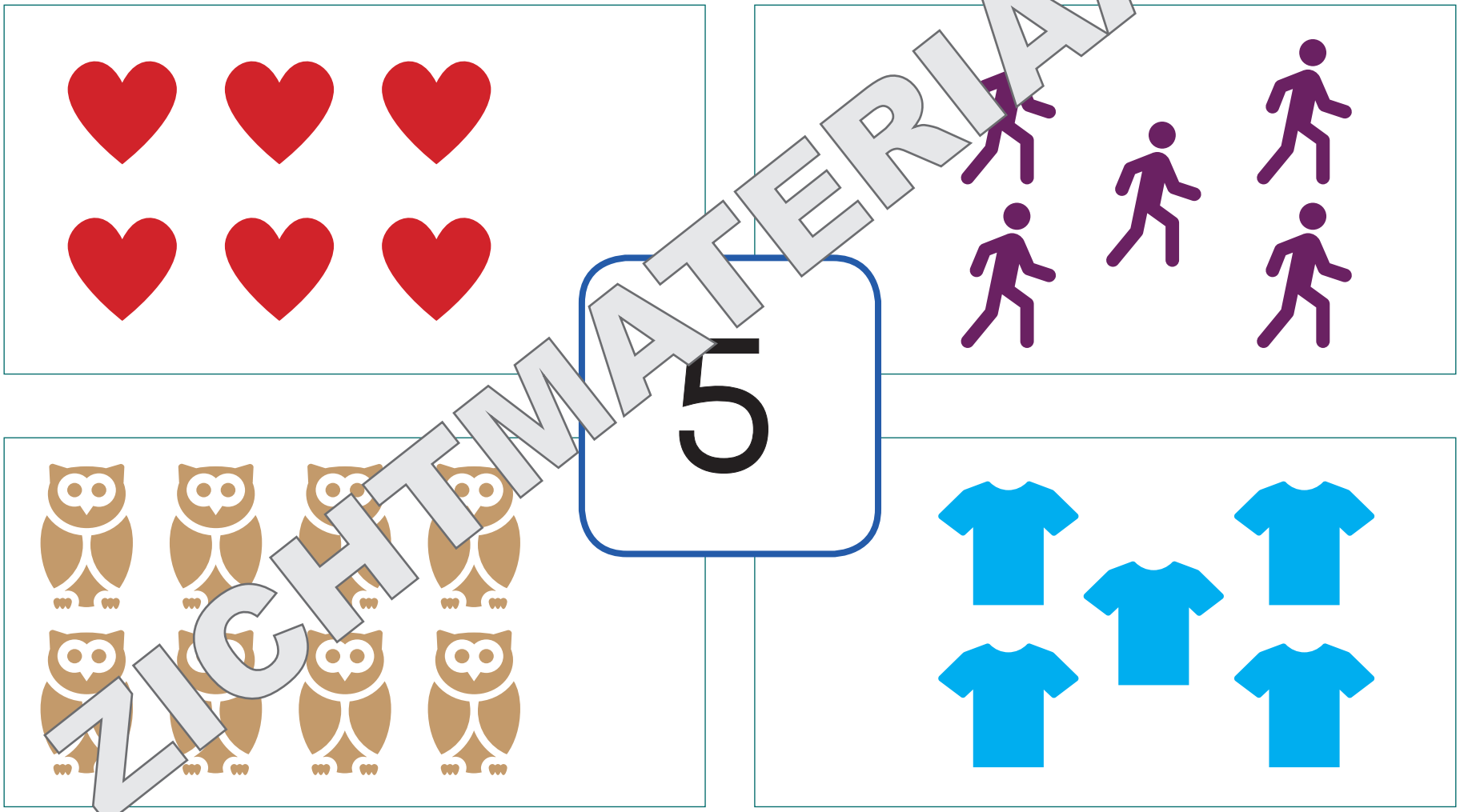

Groepjes maken

Zet een cirkel om 5.

ZICHTMATERIAAL

2.

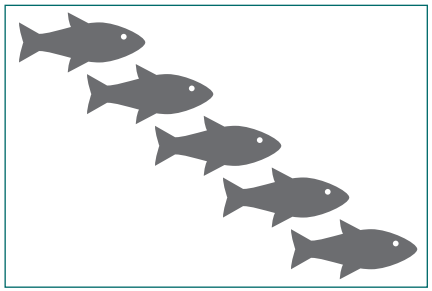

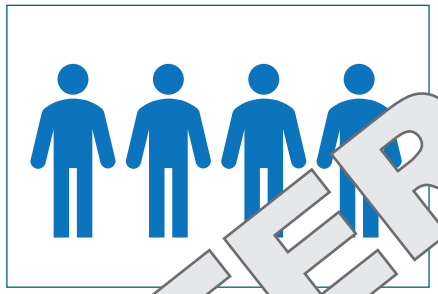

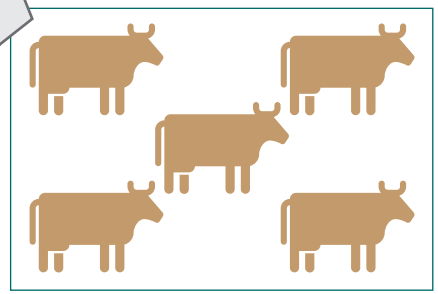

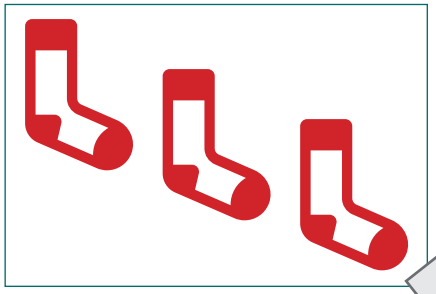

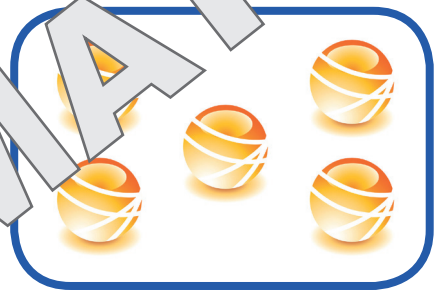

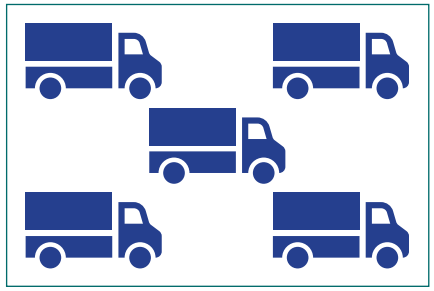

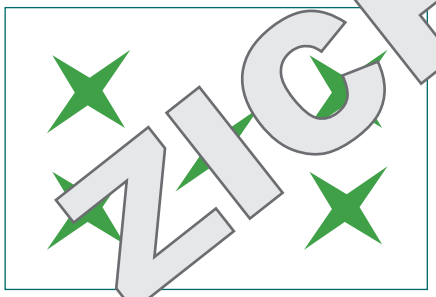

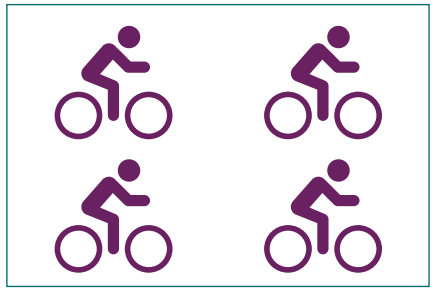

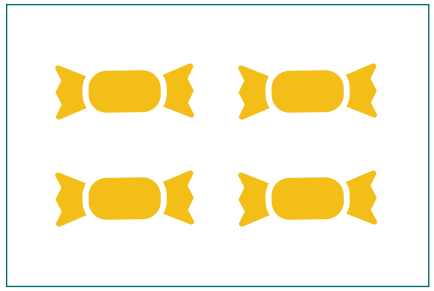

Koppeling hoeveelheid aan hoeveelheid

Welke zijn evenveel?

ZICHTMATERIAAL

3. Koppeling hoeveelheid aan een getal

Welke zijn evenveel?

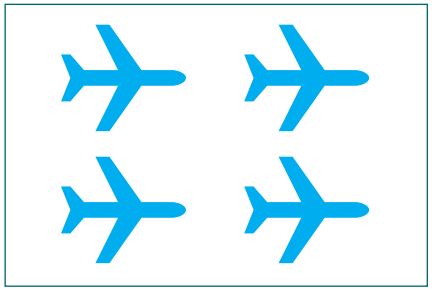

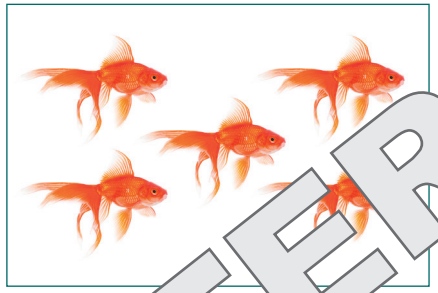

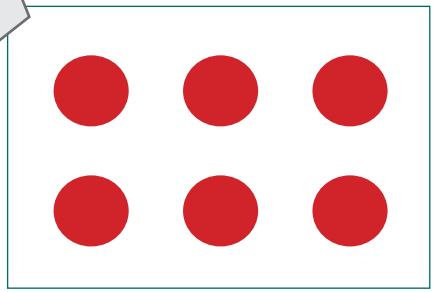

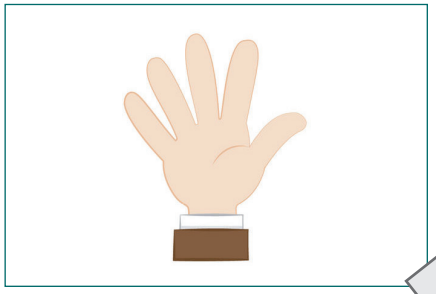

5

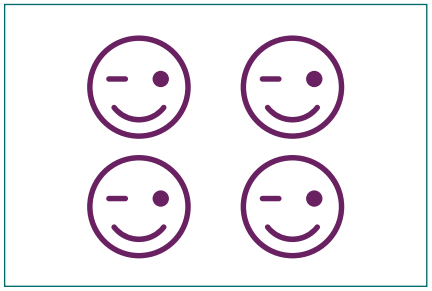

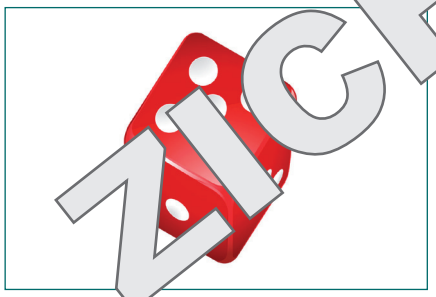

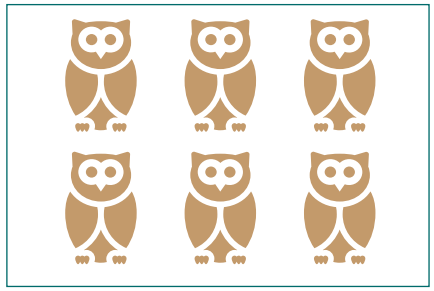

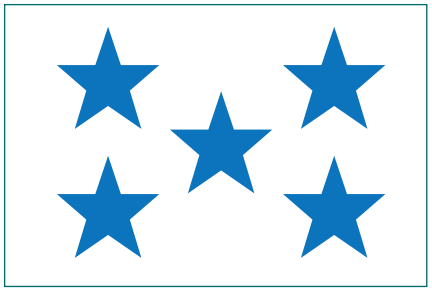

ZICHTMATERIAAL

4.

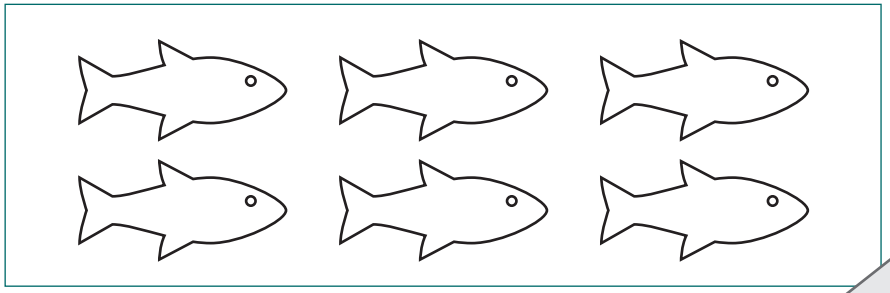

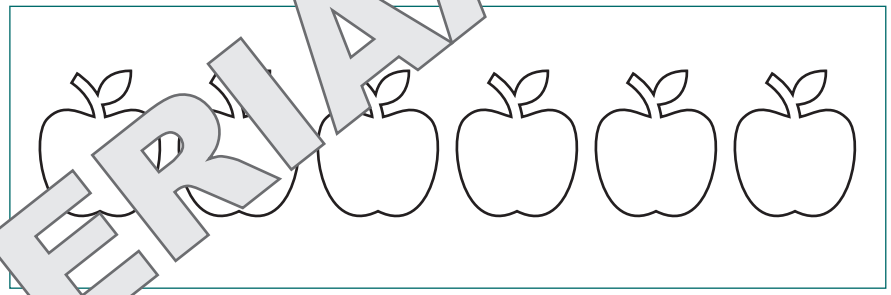

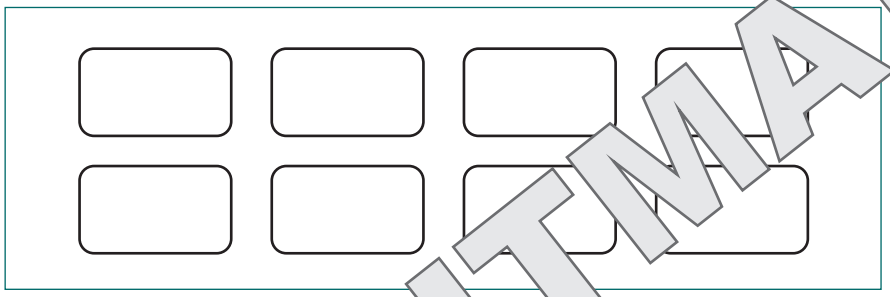

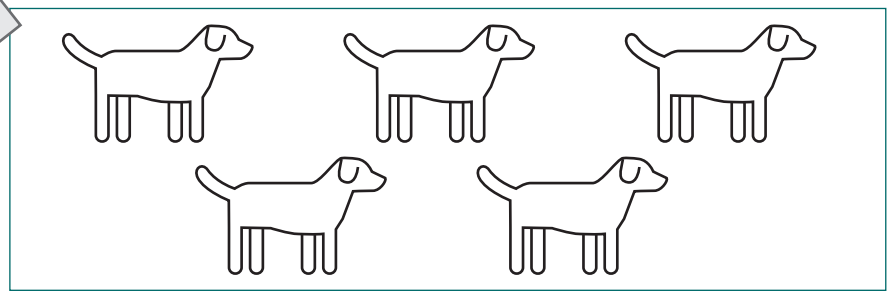

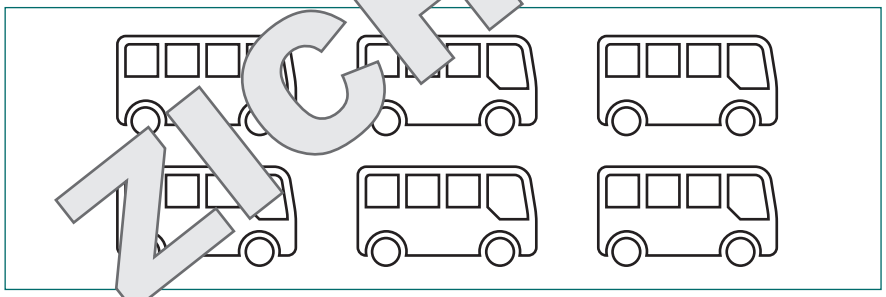

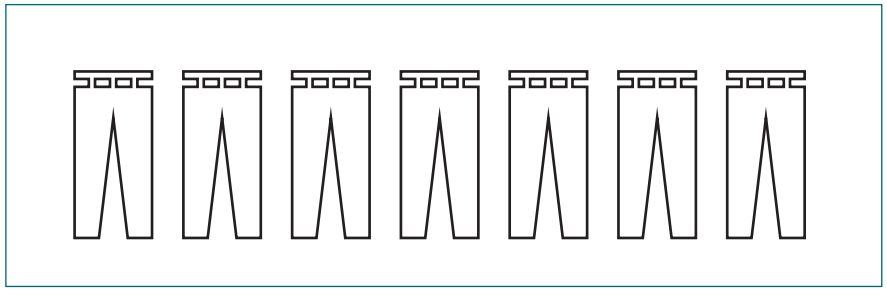

Hoeveelheid kleuren

Kleur steeds 5.

ZICHTMATERIAAL

5. Herkennen van een getal

Zet een cirkel om het getal 5.

2 5 5

4

3 1 5

5 5 2 5

ZICHTMATERIAAL

6. Schrijven van een getal

Overtrekken en zelf schrijven.

5 5 5 5

5 5 5

ZICHTMATERIAAL

Beheerst		Hulp		Niet gelukt		Paraaf	

1.

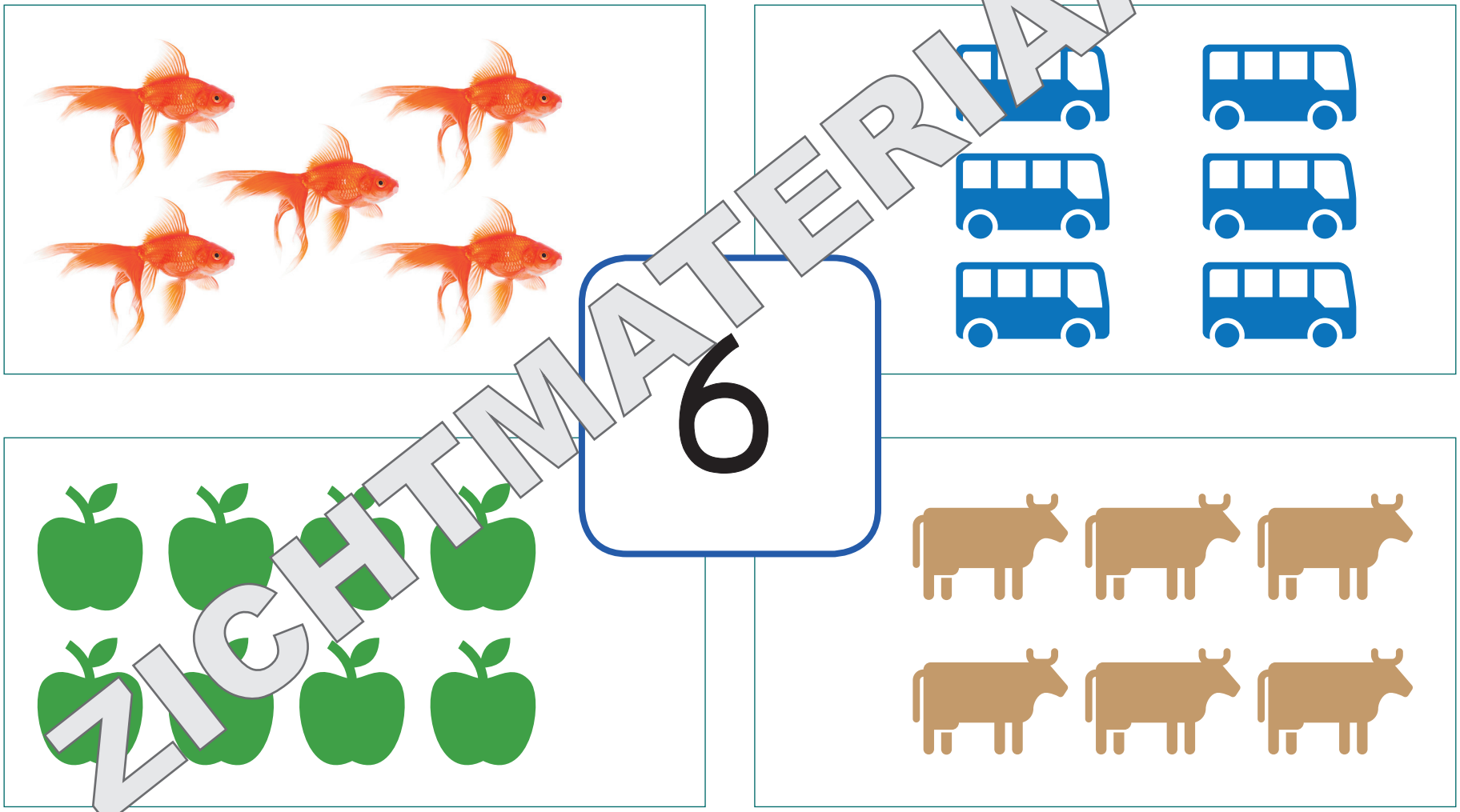

Groepjes maken

Zet een cirkel om 6.

ZICHTMATERIAAL

2.

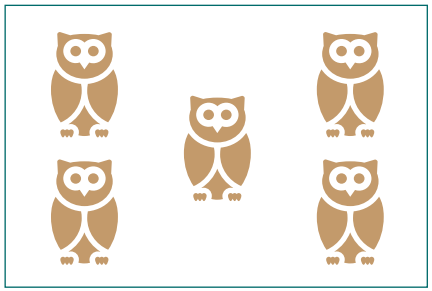

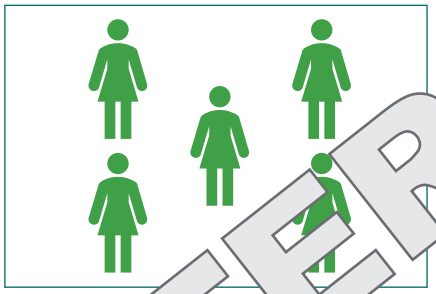

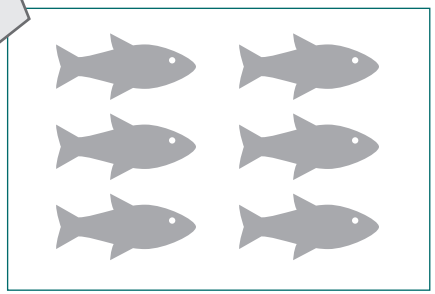

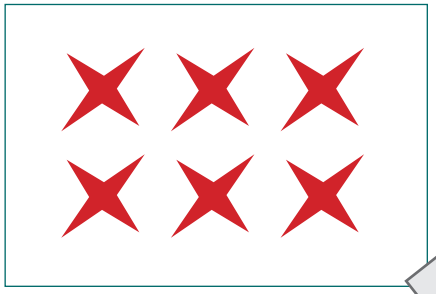

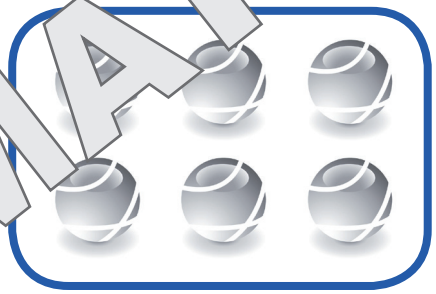

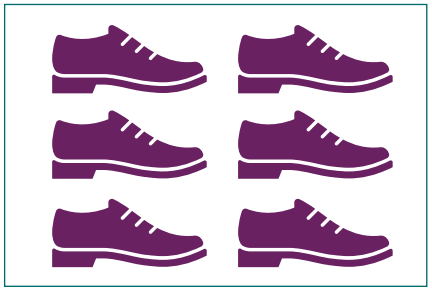

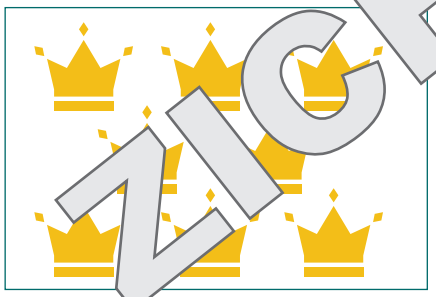

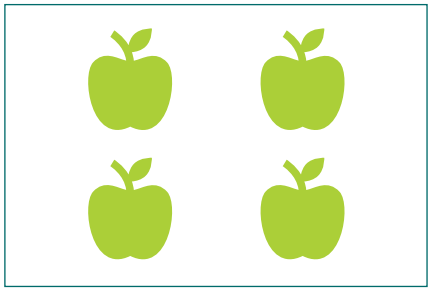

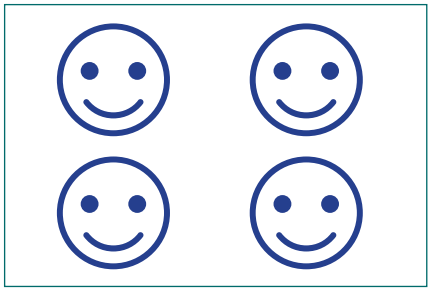

Koppeling hoeveelheid aan hoeveelheid

Welke zijn evenveel?

ZICHTMATERIAAL

3. Koppeling hoeveelheid aan een getal

Welke zijn evenveel?

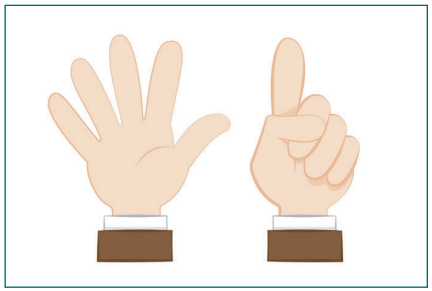

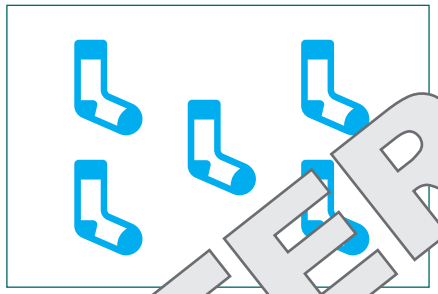

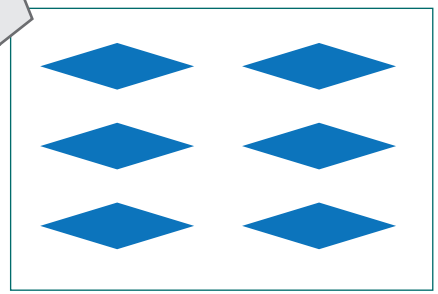

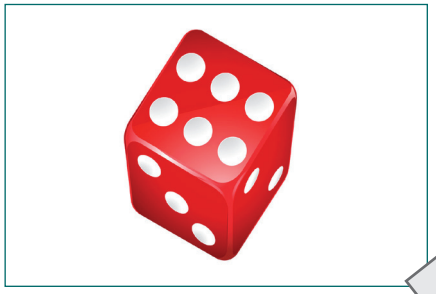

6

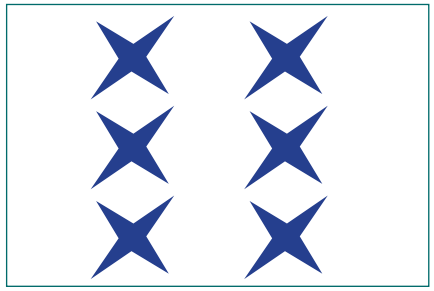

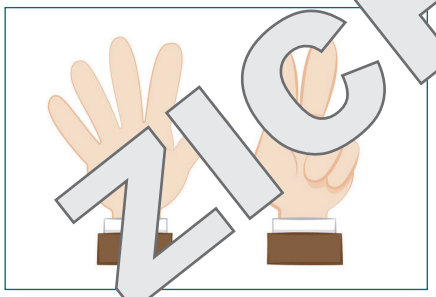

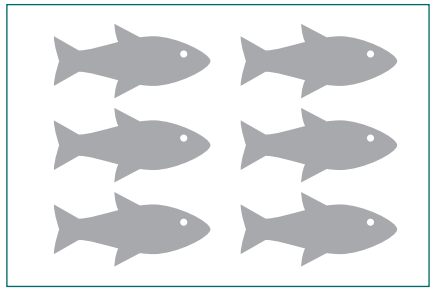

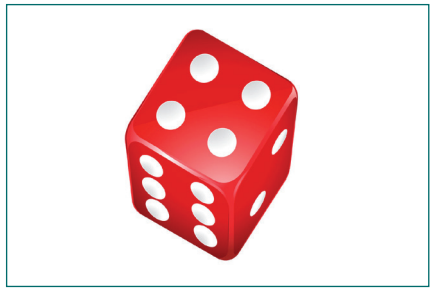

ZICHTMATERIAAL

4.

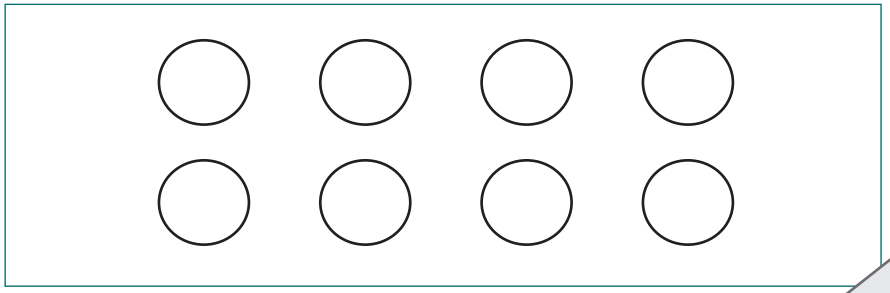

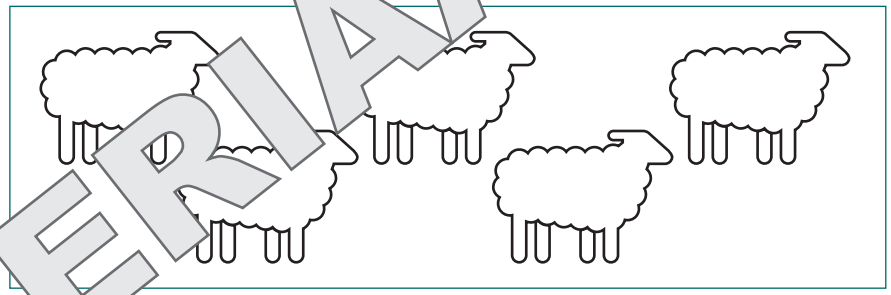

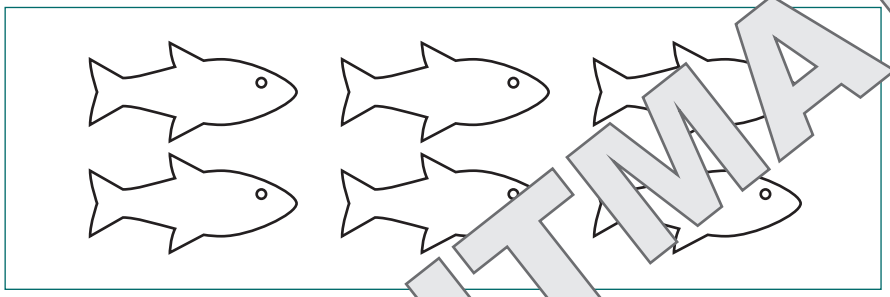

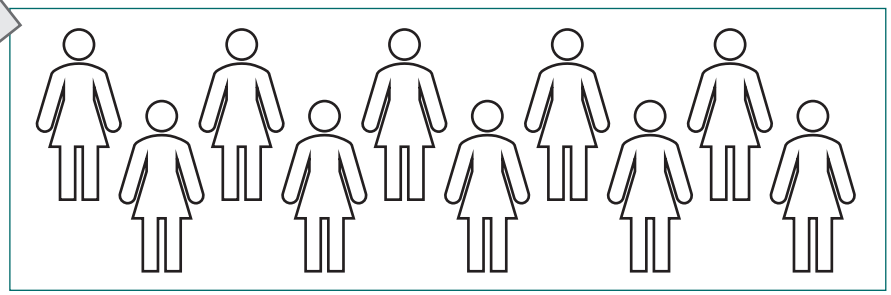

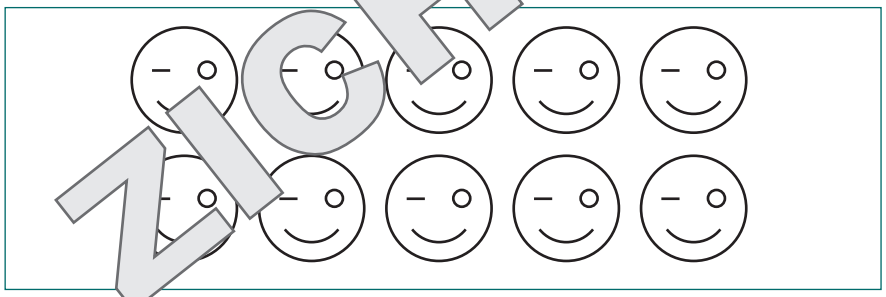

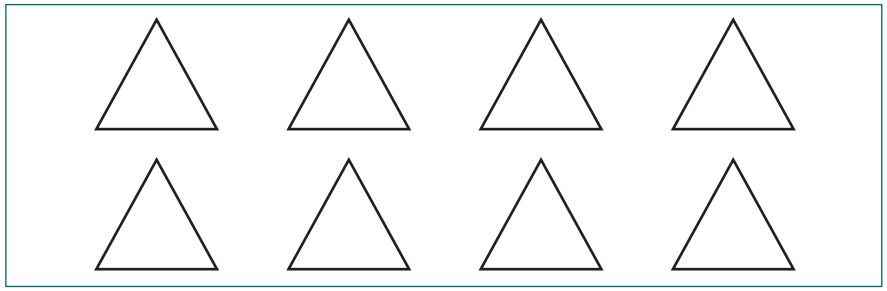

Hoeveelheid kleuren

Kleur steeds 6.

ZICHTMATERIAAL

5. Herkennen van een getal

Zet een cirkel om het getal 6.

6 3 4 6

6

2 9 5

6 6 6

1

ZICHTMATERIAAL

6. Schrijven van een getal

Overtrekken en zelf schrijven.

6 6 6 6

6 6 6

ZICHTMATERIAAL

Beheerst		Hulp		Niet gelukt		Paraaf	